Frères des Écoles Chrétiennes
Notre Dame
Furn El Chebbak

Mathématiques (corrigé) 22 juin au 26 juin

Nom: ……..…..... N° …… EB2 ……

Page 114 nº 1 – 2 – 3 :

J'applique

1

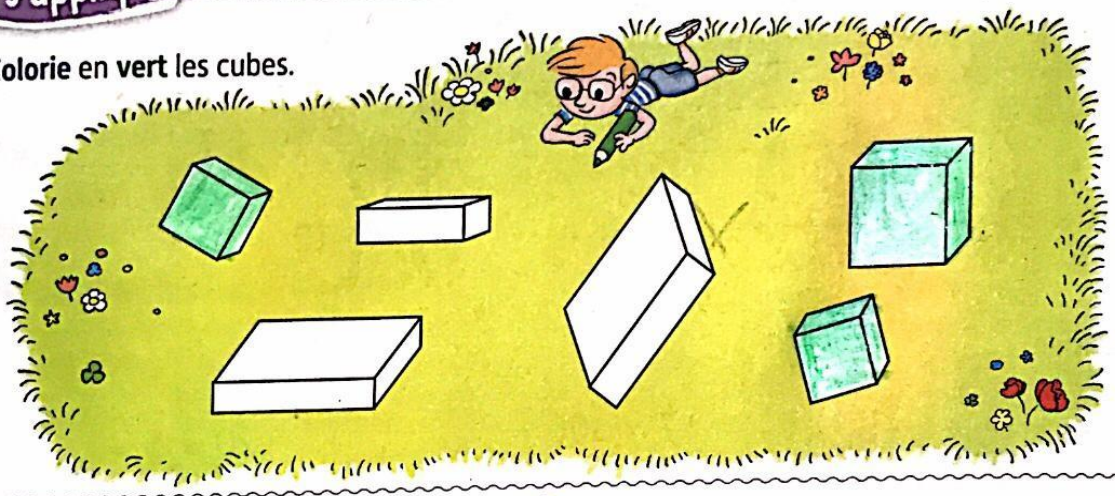

Colorie en **vert** les cubes.

2

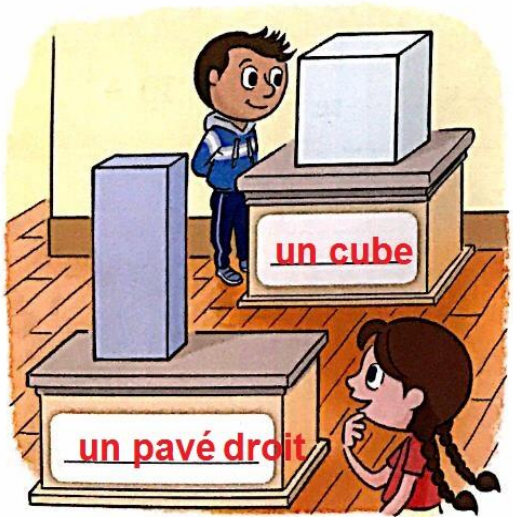

Écris le nom de chaque solide.

3

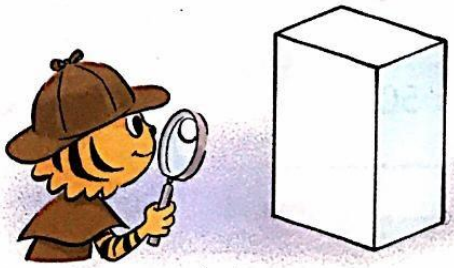

Observe ce pavé droit et **complète**.

- Je vois 3 faces et 7 sommets sur ce pavé droit.
- 3 faces et 1 sommets sont cachés sur le dessin.

Page 115 nº 4:

J'applique

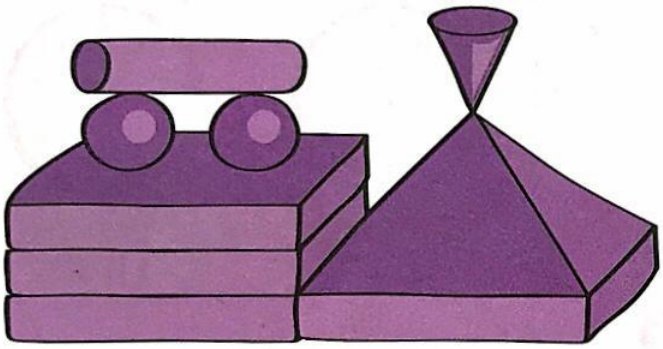

4 **Observe** le dessin et **complète** le tableau.

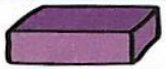	4
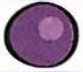	2
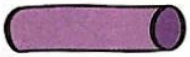	1
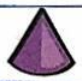	1
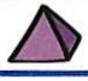	1